Time: 10 Minutes	Paper Math 7 (T-1)	Total Marks: 10

5th Month, 2nd Week, 3rd Day	Exercise 4.3 Q # (3)

☆ **Answer the following questions:** درج ذیل سوالات کے جواب دیں۔

Q.1. Find the unknown angles in the following figures. **(5x2=10)**

درج ذیل اشکال میں سے نامعلوم زاویے معلوم کریں۔

(i)

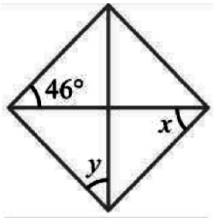

(ii)

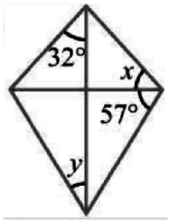

1

Time: 10 Minutes	Paper Math 7 (T-1)	Total Marks: 10

5th Month, 2nd Week, 3rd Day	Exercise 4.3 Q # (3)

☆ **Answer the following questions:** درج ذیل سوالات کے جواب دیں۔

Q.1. Find the unknown angles in the following figures. **(5x2=10)**

درج ذیل اشکال میں سے نامعلوم زاویے معلوم کریں۔

(i)

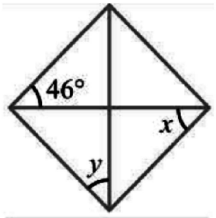

(ii)

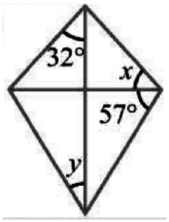

Time: 10 Minutes	Paper Math 7 (T-1)	Total Marks: 10

5th Month, 2nd Week, 3rd Day	Exercise 4.3 Q # (3)

☆ **Answer the following questions:** درج ذیل سوالات کے جواب دیں۔

Q.1. Find the unknown angles in the following figures. **(5x2=10)**

درج ذیل اشکال میں سے نامعلوم زاویے معلوم کریں۔

(i)

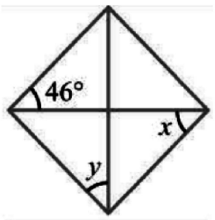

(ii)

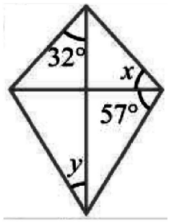

Time: 10 Minutes	Paper Math 7 (T-1)	Total Marks: 10

5th Month, 2nd Week, 3rd Day	Exercise 4.3 Q # (3)

☆ **Answer the following questions:** درج ذیل سوالات کے جواب دیں۔

Q.1. Find the unknown angles in the following figures. **(5x2=10)**

درج ذیل اشکال میں سے نامعلوم زاویے معلوم کریں۔

(i)

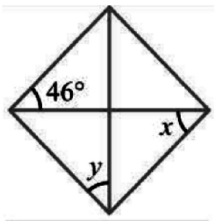

(ii)

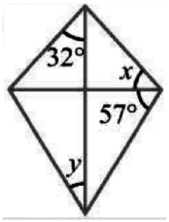